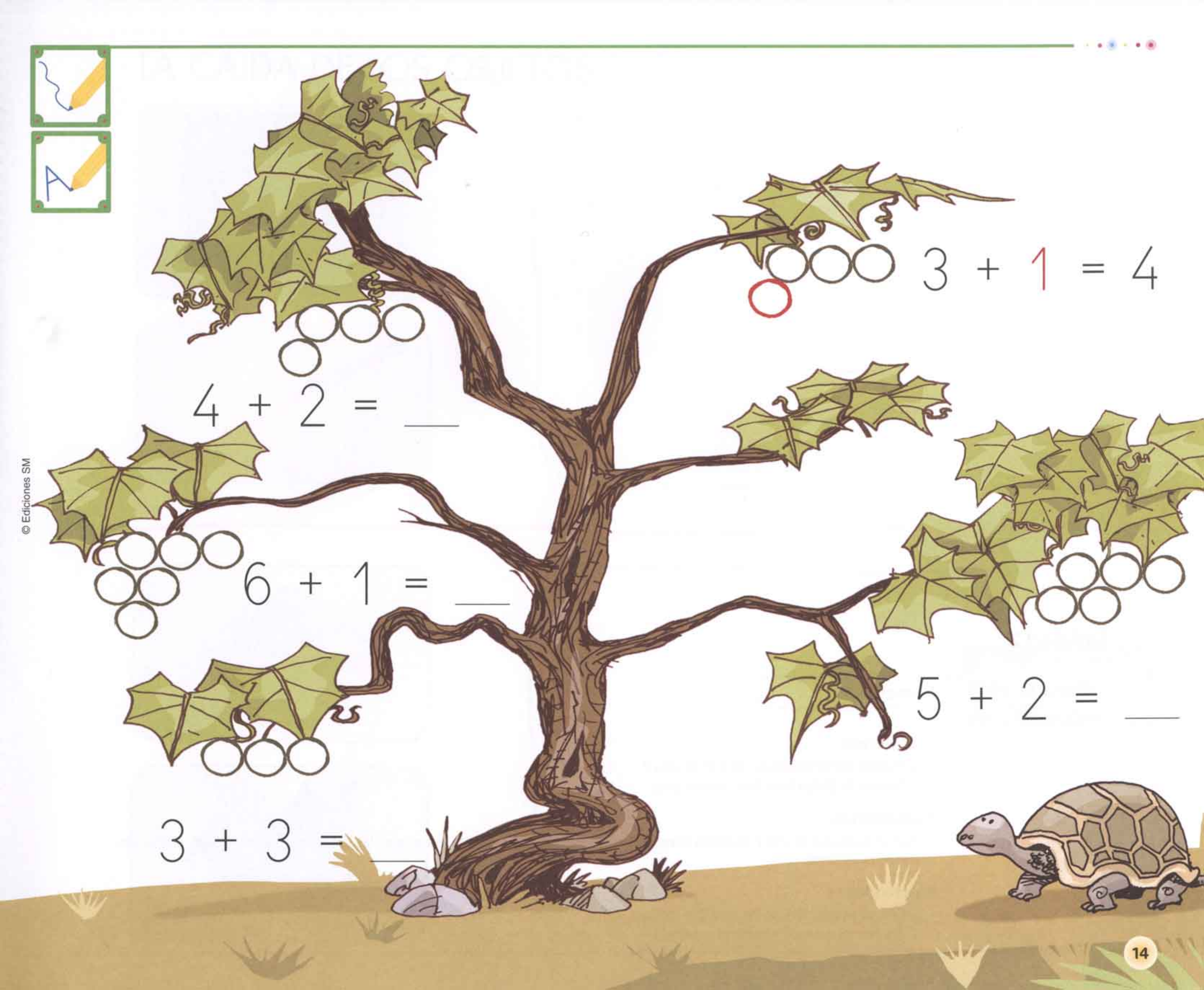

© Ediciones SM

Unidad 2

Ficha 14

Números

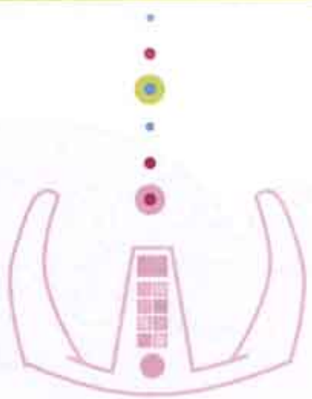

Objetivos

- Realizar sumas sencillas hasta el número 7.
- Conocer la planta cuyo fruto son las uvas.

Motivación

¿Qué fruta es que es una y muchas a la vez? ¡Es un racimo de uvas! A Menta le encantan las uvas. Vamos a comprobar cuántas tienen estos racimos.

Actividades

- Dibujar en cada racimo las uvas que indica la suma.
- Realizar las sumas y escribir el resultado.